مسترتست؛ وب سایت تخصصی آزمون کارشناسی ارشد

کد کنترل

721

A

721A

آزمون ورودی دوره‌های کارشناسی‌ارشد ناپیوستهٔ داخل ـ سال ۱۴۰۰

«اگر دانشگاه اصلاح شود مملکت اصلاح می‌شود.»
امام خمینی (ره)

صبح پنجشنبه

جمهوری اسلامی ایران
وزارت علوم، تحقیقات و فنّاوری
سازمان سنجش آموزش کشور

مدیریت و کنترل بیابان ـ (کد ۱۳۲۱)

تعداد سؤال: ۱۷۰ — مدت پاسخ‌گویی: ۱۵۰ دقیقه

عنوان مواد امتحانی، تعداد و شمارهٔ سؤالات

ردیف	مواد امتحانی	تعداد سؤال	از شمارهٔ	تا شمارهٔ
۱	زبان عمومی و تخصصی (انگلیسی)	۳۰	۱	۳۰
۲	رابطه آب و خاک و گیاه	۲۰	۳۱	۵۰
۳	طرح آزمایش‌های کشاورزی	۲۰	۵۱	۷۰
۴	اکولوژی عمومی	۲۰	۷۱	۹۰
۵	حفاظت خاک و آبخیزداری	۲۰	۹۱	۱۱۰
۶	ژئومورفولوژی	۲۰	۱۱۱	۱۳۰
۷	خاک‌شناسی مناطق خشک	۲۰	۱۳۱	۱۵۰
۸	حفاظت آب و خاک	۲۰	۱۵۱	۱۷۰

استفاده از ماشین‌حساب مجاز نیست.

این آزمون نمرهٔ منفی دارد.

حق چاپ، تکثیر و انتشار سؤالات به هر روش (الکترونیکی و...) پس از برگزاری آزمون، برای تمامی اشخاص حقیقی و حقوقی تنها با مجوز این سازمان مجاز می‌باشد و با متخلفین برابر مقررات رفتار می‌شود.

آخرین اخبار و اطلاعات کارشناسی ارشد در وب سایت مسترتست

مسترتست؛ وب سایت تخصصی آزمون کارشناسی ارشد

* داوطلب گرامی، عدم درج مشخصات و امضا در مندرجات جدول ذیل، به‌منزلهٔ عدم حضور شما در جلسهٔ آزمون است.

اینجانب ..... با شمارهٔ داوطلبی ..... با آگاهی کامل، یکسان‌بودن شمارهٔ صندلی خود را با شمارهٔ داوطلبی مندرج در بالای کارت ورود به جلسه، بالای پاسخ‌نامه و دفترچهٔ سؤالات، نوع و کد کنترل درج شده بر روی دفترچهٔ سؤالات و پائین پاسخ‌نامه‌ام را تأیید می‌نمایم.

امضا:

زبان عمومی و تخصصی (انگلیسی):

PART A: Vocabulary

***Directions**: Choose the word or phrase (1), (2), (3), or (4) that best completes each sentence. Then mark the correct choice on your answer sheet.*

1- **I ---------- the argument because I didn't know enough about the subject.**
1) depicted 2) confronted 3) dropped 4) broached

2- **Because my husband is a ---------- supporter of the high school football team, he donates money to their organization every year.**
1) zealous 2) anomalous 3) receptive 4) successive

3- **Since the journey is ----------, be sure to bring a first-aid kit.**
1) courageous 2) cautious 3) enormous 4) perilous

4- **The writer's stories appeal to a wide range of people—young and old, ---------- and poor, literary and nonliterary.**
1) economical 2) financial 3) affluent 4) elite

5- **His nostalgic ---------- of growing up in a small city are comical, though they are perhaps embellished for comic effect.**
1) impacts 2) accounts 3) entertainments 4) bibliographies

6- **On a chilly night, you might like to curl up by the fireside and ---------- a cup of hot chocolate while reading one of Thurber's books.**
1) imbibe 2) amalgamate 3) relieve 4) fascinate

7- **Although Mr. Jackson was ----------, he attempted to be jovial so that his colleagues at the meeting wouldn't think there was a problem.**
1) unpretentious 2) painstaking 3) apprehensive 4) attentive

8- **Obviously the network is overreacting and engaging in ---------- when they say "55 million people are in danger!" for normal thunderstorms.**
1) distinction 2) exaggeration 3) expectation 4) justification

9- **My high school biology teacher loved to ---------- from science into personal anecdotes about his college adventures.**
1) evolved 2) converted 3) reversed 4) digressed

10- **Landing a plane on an aircraft carrier requires a great deal of ----------, as you can crash if you miss the landing zone by even a little bit.**
1) precision 2) innovation 3) superiority 4) variability

آخرین اخبار و اطلاعات کارشناسی ارشد در وب سایت مسترتست

مسترتست؛ وب سایت تخصصی آزمون کارشناسی ارشد

PART B: Cloze Test

Directions: ***Read the following passage and decide which choice (1), (2), (3), or (4) best fits each space. Then mark the correct choice on your answer sheet.***

For some time now, medical scientists have noted an alarming increase in diseases of the heart and circulation among people who smoke cigarettes. (11) ---------- in the bloodstream causes blood vessels to contract, thus (12) ---------- circulation, which eventually leads to hardening of the arteries. (13) ---------- the arteries stiffen, less blood reaches the brain, and the end result of this slowdown is a cerebral hemorrhage, commonly (14) ---------- to as a "stroke". In addition, (15) ---------- reduces the ability of the hemoglobin to release oxygen, resulting in shortness of breath.

11- 1) The presence of tobacco is found
2) The presence of tobacco it is found
3) To be found the presence of tobacco
4) It has been found that the presence of tobacco

12- 1) slows 2) to slow 3) slowing 4) it slows

13- 1) So 2) As 3) Afterwards 4) Due to

14- 1) referred 2) that referred 3) referring 4) it is referred

15- 1) bloodstream's tobacco 2) the tobacco in bloodstream it
3) tobacco in the bloodstream which 4) tobacco in the bloodstream

PART C: Reading Comprehension

Directions: ***Read the following three passages and answer the questions by choosing the best choice (1), (2), (3), or (4). Then mark the correct choice on your answer sheet.***

PASSAGE 1:

The dryland areas of the world have an unexpected diversity in terms of agricultural systems. They also constitute fragile environments that require very careful management. The diversity, local problems, and potentialities of the various dryland farming systems necessitate a holistic approach on the basis of proven dryland management principles and location-specific management recommendations and packages. An integrated natural resource management approach, which applies participatory research and technology development to locally defined problems and management goals, is vital for the sustainable management of dryland systems. The drylands of the world are receiving increasing attention by researchers and development planners for two main reasons. Firstly, future increases in agricultural production will increasingly depend on the contribution from rain-fed agriculture in marginal lands, notably in drylands. A second reason is that the drylands under agricultural use, with %70 of them affected by some degree of degradation, are at the frontline of desertification. Drylands occur under a wide range of temperature and precipitation regimes. At the most generic level, arid conditions are created by the interaction between global atmospheric circulation patterns, the distribution of land and sea, and local topography. The air that is heated at the equator rises and cools, loses its moisture

آخرین اخبار و اطلاعات کارشناسی ارشد در وب سایت مسترتست

مسترتست؛ وب سایت تخصصی آزمون کارشناسی ارشد

in the tropical belt, subsides towards subtropical latitudes 30°N and 30°S and heats up, creating two subtropical high-pressure belts from which trade winds blow hot and dry air back towards the equator. Where the trade winds blow overland, they are responsible for the major desert belts and arid fringes of the world.

16- According to the passage, all of the following statements are true EXCEPT ----------.

1) Dryland areas of the world constitute fragile environments.
2) One of the problems in dryland areas is the diversity regarding agricultural systems.
3) The trade winds that blow overland are responsible for the major desert belts.
4) The potentialities of dryland farming systems are the only reason for choosing a holistic approach.

17- It can be inferred from the passage that ----------.

1) The integrated natural resource management approach is essential for the sustainable management of dryland systems.
2) The holistic approach to dryland management is not based on location-specific management packages.
3) The integrated dryland management approach does not apply participatory research to management goals.
4) Researchers cannot conduct research on drylands due to practical reasons that exist.

18- According to the passage, what are the issues regarding dryland management?

1) an unexpected diversity in terms of agricultural systems and fragile environments that require very careful management
2) an unexpected diversity in terms of agricultural systems, fragile environments that require very careful management, local problems, and potentialities of the various dryland farming systems
3) the diversity, local problems, and potentialities of the various dryland farming systems
4) an unexpected diversity in terms of agricultural systems and potentialities of the various dryland farming systems

19- According to the passage, all of the following statements about drylands are true EXCEPT ----------.

1) Drylands under agricultural use are at the frontline of desertification.
2) Seventy percent of drylands under agricultural use are affected by some degree of degradation.
3) Drylands occur under a wide range of temperature and precipitation regimes.
4) Future increases in agricultural production will not depend on the contribution from rain-fed agriculture in drylands.

20- The word 'contribution' in the passage (underlined) is closest in meaning to ----------.

1) amalgamation
2) retention
3) participation
4) abstention

PASSAGE 2:

Desertification is one of the most important foci of environmental issues on Earth and its hazard ranks first among the top ten disasters in the world. The expansion of deserts engulfs productive arable land, resulting in harsh sand and dust climates, leading to poverty and ecological migration. The ecological, economic, and social problems of desertification resulted in the extinction of ancient Egyptian civilization and ancient

آخرین اخبار و اطلاعات کارشناسی ارشد در وب سایت مسترتست

مسترتست؛ وب سایت تخصصی آزمون کارشناسی ارشد

Babylonian civilization. The most sustainable way to carry out ecological restoration is vegetation restoration. The fundamental problem of vegetation restoration is water. If the groundwater is upgraded to the surface for ecological restoration, the water demand is large because the surface water cannot be stored, cultivated, conserved, and circulated. This is because the soil structure cannot guarantee the survival of the plants which leads to the evaporation and infiltration of a large amount of water resources and as a result, the groundwater level declines. Strong surface evaporation and groundwater levels above critical depth are the most direct causes of soil degradation. Therefore, extensive on-site water abstraction for large-scale ecological restoration is an unsustainable measure and method. The source of water in the desert consists of artificial external water, groundwater, sand adsorbed water, precipitation, and air water. The amount of artificial foreign water and groundwater must be kept limited. The purpose for such intentional limitation is to ensure the benign cycle of ecological restoration. So far, the research in this field is limited and it mainly focused on mechanical micro-irrigation.

21- It can be inferred from the passage that ----------.

1) Harsh sand and dust climates result in the expansion of deserts.
2) The amount of groundwater must be kept limited to ensure the benign cycle of ecological restoration.
3) Researchers kept the number of studies on mechanical micro-irrigation to the minimum.
4) There is no limit to the amount of artificial water in the desert.

22- According to the passage, all of the following statements are true EXCEPT ----------.

1) Different problems caused by desertification resulted in the extinction of two important ancient civilizations.
2) The expansion of deserts leads to poverty and ecological migration.
3) Desertification's hazard ranks first among the top ten disasters in the world.
4) The fundamental issue in vegetation restoration is the quality of soil.

23- According to the passage, all of the followings are among the sources of water in the desert EXCEPT ----------.

1) precipitation
2) air water
3) artificial internal water
4) sand absorbed water

24- The word 'intentional' in the passage (underlined) is closest in meaning to ----------.

1) deliberate
2) significant
3) qualified
4) accidental

25- The word 'it' in the passage (underlined) refers to ----------.

1) field
2) micro-irrigation
3) research
4) ecological restoration

PASSAGE 3:

The desert locust is the most formidable of all locust pests. It poses a serious threat to agriculture over a wide area stretching from the Atlantic coast through the Near East to the Indo-Pakistani border. It poses a threat for all agricultural regions from North Africa to the Equator and from the Atlantic, through the Near East and on to South-West Asia. The havoc caused by this species has been well documented since Antiquity. Since 1860, there have been eight successive periods of widespread

آخرین اخبار و اطلاعات کارشناسی ارشد در وب سایت مسترتست

مسترتست؛ وب سایت تخصصی آزمون کارشناسی ارشد

infestation and over the past thirty years, two invasions and a major upsurge have occurred. The damage caused to crops and grazing lands occurs as they strip food from leaves, flours, fruits, seeds, young bark, undergrowth, and small plants. The desert locust likes many kinds of plants, both ligneous and herbaceous. The damage in terms of crop losses, lost working hours, and human lives is difficult to assess accurately since there are no specialized services to carry out an assessment of locust attacks and also because the level of damage is measured in terms of the ability of the plant species to recover from attack, this being determined by their physiological and phenological state at that particular time. The bioclimatic conditions in the Sahelian countries, and a large part of the Maghreb, offer an ideal biotope for the survival of the desert locust and provide favorable conditions for its development and reproduction.

26- What is the main purpose of this passage?
1) To explain about the regions that are attacked by desert locust
2) To explain about the damage caused by desert locust
3) To explain about the assessment of desert locust attacks
4) To explain about desert locust and its threat to agriculture

27- The passage probably continues with a sentence about ----------.
1) the bioclimatic conditions and the ideal biotope
2) the assessment of locust attacks
3) the plant species that recover from locust attacks
4) the plants species' physiological and phenological state

28- According to the passage, all of the following statements are true EXCEPT ----------.
1) The plants' physiological and phenological state determines their ability to recover from locust attack.
2) Over the past thirty years, there have been eight successive periods of widespread infestation.
3) Sahelian countries provide desert locusts with a condition suitable for their reproduction.
4) The amount of damage caused by desert locusts is measured in terms of the plants' ability to recover.

29- It can be inferred from the passage that ----------.
1) After an attack by locusts, the damage in terms of crop losses is assessed precisely.
2) The damage caused by desert locust has been documented since ancient times.
3) Since 1860, one major desert locust upsurge has occurred.
4) Small plants, both ligneous and herbaceous, are not attacked by desert locust.

30- The word 'they' in the passage (underlined) refers to ----------.
1) crops 2) lands 3) locusts 4) plants

رابطه آب و خاک و گیاه:

۳۱- مطلوب‌ترین پتانسیل کاپیلری در گیاهان، در نیروی مکش کدام PF اتفاق می‌افتد؟
۱) ۲/۵ ۲) ۳/۵
۳) ۴/۵ ۴) ۵/۵

آخرین اخبار و اطلاعات کارشناسی ارشد در وب سایت مسترتست

مسترتست؛ وب سایت تخصصی آزمون کارشناسی ارشد

۳۲ **گیاهان فرچه‌کننده آب در جهت مقابله با تنش خشکی چه عکس‌العملی نشان می‌دهند؟**

۱) اقدام به مصرف آب ذخیره شده در خود می‌نمایند.

۲) اقدام به ذخیره آب در خود می‌کنند.

۳) سیستم ریشه‌ای سطحی بسیار گسترده‌ای پیدا می‌کنند.

۴) سیستم ریشه‌ای عمیق و گسترده‌ای پیدا می‌کنند.

۳۳ **در چه موقع و شرایطی، بایستی اقدام به عملیات آبیاری نمود؟**

۱) هر موقع دمای پوشش گیاهی معادل دمای هوای اطراف باشد.

۲) هر موقع دمای پوشش گیاهی بیشتر از دمای هوای اطراف باشد.

۳) هر موقع رطوبت موجود در خاک بین نقطه اشباع و نقطه نگهداری باشد.

۴) هر موقع دمای پوشش گیاهی کمتر از دمای هوای اطراف باشد.

۳۴- **هورمون آبسیسک اسید (Absisic acid) باعث چه چیزی در گیاه می‌شود؟**

۱) بسته‌شدن روزنه‌های برگ در گیاهان ۲) افزایش میزان تبخیر و تعرق

۳) کاهش تنفس و افزایش فتوسنتز ۴) باز شدن روزنه‌های برگ درگیاهان

۳۵- **تغییر آرایش و زاویه برگ بر روی ساقه به چه منظوری است؟**

۱) عدم توسعه مطلوب ریشه در خاک

۲) مقابله در مقابل تنش های محیطی به‌ویژه نور می‌باشد.

۳) هرس نابجایی است که روی گیاه انجام می‌شود.

۴) جهش ژنتیکی (mutation) می‌باشد.

۳۶- **معمول‌ترین راه مقابله گیاهان در شرایط دشوار تنشی کدام است؟**

۱) کاهش دما تا حد دمای صفر گیاهی

۲) کاهش تعرق و افزایش فتوسنتز

۳) تجزیه ماکرو مولکول های الی تولیدی و سنتز مجدد پروتئین

۴) تجمع گازها در لایه‌های فوقانی پوشش گیاهی و کاهش تنفس

۳۷- **پس‌ماند رطوبتی (پدیده هیستریس) به چه مفهومی است؟**

۱) مقدار رطوبت خاک در حالت اشباع

۲) مقدار رطوبت خاک در حالت هیگروسکوپیسیته

۳) مقدار رطوبت خاک در بخش کاپیلری

۴) چگونگی رطوبت خاک موقع خشک‌شدن و خیس‌شدن

۳۸- **سکولانت‌ها چه گیاهانی هستند؟**

۱) گیاهانی هستند که در شرایط شوری تحمل زیادی ندارند.

۲) گیاهان گوشتی و آبدار هستند و بدین طریق تحمل تنش خشکی را دارند.

۳) گیاهانی هستند که به‌راحتی تحمل شرایط اراضی زه‌دار و باتلاقی را دارند.

۴) گیاهانی هستند که تحمل شرایط خشکی را ندارند و از بین می‌روند.

۳۹- **کاربرد (Coxductivitimetre) در خاک برای اندازه‌گیری کدام است؟**

۱) شوری و قلیائیت ۲) نفوذپذیری نهایی ۳) آبشویی و نمک‌شویی ۴) تسطیح و قطعه‌بندی

آخرین اخبار و اطلاعات کارشناسی ارشد در وب سایت مسترتست

مسترتست؛ وب سایت تخصصی آزمون کارشناسی ارشد

۴۰ میزان نیاز آبی گیاه در آبیاری قطره‌ای با چه مفهومی مترادف است؟

۱) تعرق ماکزیمم ۲) تعرق ۳) تبخیر ۴) تبخیر حقیقی

۴۱- افزایش بُر در آب آبیاری تا حد سه میلی‌گرم در لیتر چه اشکالی در خاک و گیاه ایجاد می‌کند؟

۱) اکثریت نباتات زراعی از بین می‌روند.

۲) درختان میوه کماکان مقاوم می‌مانند.

۳) عملیات آبشویی و نمک‌شویی به‌راحتی انجام می‌شود.

۴) اکثریت نباتات زراعی سازگار باقی می‌مانند.

۴۲ با افزایش کدام مورد، می‌توان تحمل گیاه را به شرایط شوری بیشتر کرد؟

۱) رطوبت تا حد اشباع ۲) مدت زمان آبیاری در هر نوبت

۳) تواتر (فرکانس) آبیاری ۴) فاصله بین نوبت‌های آبیاری

۴۳- کدام‌یک از وسائل و روش‌ها، جهت اندازه‌گیری نفوذپذیری خاک به‌کار می‌رود؟

۱) دابل رینگ ۲) لیستمتر (لیزیمتر) ۳) بیلانو متر ۴) پیکنومتر

۴۴- در شرایط زیاد بودن آب گیاهان زیر چه عکس‌العملی نشان می‌دهند؟

۱) گیاهان مزوفیت به حالت خواب می‌روند. ۲) گیاهان گزروفیت در شرایط بهتری قرار می‌گیرند.

۳) گیاهان مزوفیت حساس هستند و از بین می‌روند. ۴) گیاهان مزوفیت در شرایط مطلوب قرار می‌گیرند.

۴۵- یک تانیومتر که در عمق ۸۰ سانتی خاک نصب شده است، عدد ۵۵ را نشان می‌دهد، پتانسیل ماتریک خاک چند سانتی متر است؟

۱) ۲۵- ۲) ۲۵۰- ۳) ۴۷۰- ۴) ۴۷-

۴۶ کدام عبارت صحیح است؟

۱) رطوبت خاک بین ۳۱ تا ۱۰۰۰ اتمسفر به‌عنوان آب ثقلی برای گیاهان قابل استفاده نیست.

۲) رطوبت خاک بین ۱۵ تا ۱۰۰۰ اتمسفر به‌عنوان آب کاپیلاری برای گیاهان قابل استفاده است.

۳) رطوبت خاک کمتر از $\frac{1}{3}$ اتمسفر به‌عنوان آب سهل‌الوصول برای گیاهان قابل استفاده است.

۴) رطوبت خاک بین $\frac{1}{3}$ تا ۳۱ اتمسفر به‌عنوان آب کاپیلاری برای گیاهان قابل استفاده است.

۴۷- روش مقاومت‌سنج الکتریکی (بلوک‌های گچی) برای اندازه‌گیری رطوبت کدام خاک‌ها مناسب‌تر است؟

۱) خاک‌های با بافت ریز و شیلن

۲) خاک‌های با بافت درشت و سبک

۳) خاک‌های لومی با بافت متوسط

۴) کارایی مقاومت‌سنج الکتریکی به بافت خاک بستگی ندارد.

۴۸- در کدام کلاس بافت خاک میزان رطوبت خاک در دسترس گیاه بیشتر است؟

۱) لومی شنی ۲) لومی سیلتی ۳) رسی ۴) لومی

۴۹- هرچه رطوبت نسبی آب در جو کمتر باشد، تعرق گیاهی و تبخیر سطحی خاک به‌ترتیب چگونه است؟

۱) بیشتر ـ بیشتر ۲) کمتر ـ کمتر ۳) کمتر ـ بیشتر ۴) بیشتر ـ کمتر

آخرین اخبار و اطلاعات کارشناسی ارشد در وب سایت مسترتست

مسترتست؛ وب سایت تخصصی آزمون کارشناسی ارشد

۵۰ کدام مورد جزو اهداف اصلی کم آبیاری به‌شمار نمی‌رود؟

۱) افزایش کمّیت

۲) افزایش راندمان آبیاری

۳) کاهش هزینه آبیاری

۴) صرفه‌جویی در مصرف آب جهت استفاده در مکان یا زمان دیگر

طرح آزمایش‌های کشاورزی:

۵۱- در کدام‌یک از طرح‌های آزمایشی، تمام شرایط آزمایش به‌جزء تیمارها یکسان در نظر گرفته می‌شود؟

۱) کاملاً تصادفی ۲) بلوک ۳) مربع لاتین ۴) کرت‌های خردشده

۵۲- درصورتی‌که دو منبع تغییرات خارجی به جزء تیمارها در آزمایشی وجود داشته باشد، کدام یک از طرح‌ها استفاده می‌شود؟

۱) بلوک فاکتوریل ۲) بلوک کامل تصادفی ۳) طرح کاملاً تصادفی ۴) مربع لاتین

۵۳ اگر $H_0 : \mu_1 = \mu_2 = \cdots = \mu_t$ کدام مورد است؟

۱) حداکثر بین میانگین‌های دو تیمار اختلاف معنی‌دار وجود دارد.

۲) حداکثر بین میانگین‌های دو تیمار اختلاف معنی‌دار وجود ندارد.

۳) حداقل بین میانگین‌های دو تیمار اختلاف معنی‌دار وجود دارد.

۴) حداقل بین میانگین‌های دو تیمار اختلاف معنی‌دار وجود ندارد.

۵۴ اختصاص دادن تصادفی تیمارها به واحدهای آزمایشی در یک طرح آماری به چه دلیل انجام می‌شود؟

۱) تقسیم کار ۲) نرمال کردن توزیع خطاها

۳) مستقل نمودن خطاهای آزمایشی ۴) یکنواخت کردن واریانس داخل تیمارها

۵۵ برای بررسی همگن بود واریانس‌ها از چه آزمونی استفاده می‌شود؟

۱) دانکن ۲) کای‌اسکور ۳) بارتلت ۴) شفه

۵۶ اگر i و j و K در X_{ijk} به‌ترتیب تعداد تکرار و تعداد سطوح عامل‌های A و B باشد، مدل زیر مربوط به کدام طرح آزمایشی است؟

$$X_{ijk} = \mu + \delta_i + \delta_j + \delta_k + \delta_{jk} + \varepsilon_{ijk}$$

۱) کرت خردشده در قالب طرح بلوک‌های کامل تصادفی

۲) کرت خردشده در قالب طرح کاملاً تصادفی

۳) آزمایش فاکتوریل با دو عامل در قالب طرح بلوک‌های کامل تصادفی

۴) آزمایش فاکتوریل با دو عامل در قالب طرح کاملاً تصادفی

۵۷- اگر در یک طرح آزمایشی هدف انتخاب بهترین تیمار(ها) از نظر تأثیر بر عملکرد یک گونه موجود زنده باشد، پس از تجزیه واریانس از کدام روش باید استفاده شود؟

۱) LSD ۲) S.N.K ۳) توکی ۴) دانکن

۵۸ اگر هدف مقایسه تعدادی تیمار با گروهی از تیمارها یا یک تیمار باشد، از کدام روش، می‌توان استفاده کرد؟

۱) تجزیه روند ۲) LSD ۳) مقایسه‌های گروهی ۴) دانت

آخرین اخبار و اطلاعات کارشناسی ارشد در وب سایت مسترتست

مسترتست؛ وب سایت تخصصی آزمون کارشناسی ارشد

۵۹ پنج جیرهٔ غذایی در یک طرح آزمایشی کاملاً تصادفی با تعداد تکرارهای ۵، ۳، ۲، ۴ و ۳ بر افزایش وزن یک گونه موجود زنده مورد مطالعه قرار گرفته است. پس از تجزیه آماری، مجموع خطا برابر ۴۸ شد، میانگین مربعات خطای آزمایش کدام است؟

۱) ۳ ۲) ۴

۳) ۹ ۴) ۱۶

۶۰- در یک طرح بلوک‌های کامل تصادفی با ۵ تیمار و ۳ تکرار، اگر میانگین مربعات تیمار برابر ۱۲ باشد، مقدار $\sum_{j=1}^{5}(\bar{X}_{0j}-\bar{X}_{00})^2$ کدام است؟

۱) ۱۲ ۲) ۱۶

۳) ۳۶ ۴) ۴۸

۶۱- اگر در آزمایشی که با طرح بلوک‌های کامل تصادفی اجرا شده مقدار $t_{\%1} = ۳/۲$ و مقدار $LSD_{\%1} = ۱۶$ باشد، مقدار خطای معیار $(S_{\bar{x}})$ برای آزمون توکی کدام است؟

۱) $۵\sqrt{۲}$ ۲) $۴/۵\sqrt{۲}$

۳) $۴\sqrt{۲}$ ۴) $۲/۵\sqrt{۲}$

۶۲- اطلاعات زیر از یک طرح مربع لاتین به‌دست آمده است. میانگین مربعات مقایسه $A+B$ در برابر $C+D+E$ چه مقدار است؟

تیمار	A	B	C	D	E
جمع تیمار	۲	۴	۵	۴	۵

۱) ۰/۶۷ ۲) ۱/۰۵

۳) ۱/۳۳ ۴) ۲/۳۳

۶۳- درجهٔ آزادی خطای آزمایش در طرح مربع لاتین با یک واحد گمشده کدام است؟

۱) r^2-2r+1 ۲) r^2-3r

۳) r^2-3r+2 ۴) r^2-3r+1

۶۴ اگر در یک طرح بلوک‌های کامل تصادفی تیمار به سه جزء خطی، درجهٔ دو درجهٔ سه تجزیه شود و مجموع مربعات این اجزا به‌ترتیب ۲۱، ۲ و ۴ باشد، میانگین مربعات تیمار کدام است؟

۱) ۷ ۲) ۹

۳) ۱۲ ۴) ۱۴

۶۵- در یک آزمایش دو فاکتوره اگر عامل اصلی A شامل ۶ سطح، عامل فرعی B دارای ۴ سطح و مجموع مربعات خطای b برابر ۳۶۰ باشد، میانگین مربعات خطای عامل فرعی کدام است؟

۱) ۱۰ ۲) ۲۰

۳) ۲۴ ۴) ۳۰

۶۶- کدام گزینه درجه آزادی یک آزمایش فاکتوریل ۳*۲*۲ که بر پایهٔ طرح لاتین انجام شده است، می‌باشد؟

۱) ۱۱ ۲) ۴۴

۳) ۱۱۰ ۴) ۱۴۴

آخرین اخبار و اطلاعات کارشناسی ارشد در وب سایت مسترتست

مسترتست؛ وب سایت تخصصی آزمون کارشناسی ارشد

۶۷- نتایج زیر از یک آزمایش فاکتوریل $۲^۳$ که در سه تکرار اجرا شده به‌دست آمده است:

$$CF = ۶۹۳/۳۸ \ , \ BSS = ۱۲/۰۴ \ , \ CSS = ۹/۳۷ \ , \ \sum_k \sum_l X^۲_{ookl} = ۴۲۹۵$$

مجموع مربعات اثر متقابل BC کدام است؟

۱) ۰/۰۴

۲) ۰/۳۷

۳) ۱/۰۴

۴) ۲۱/۴۱

۶۸- در یک آزمایش مقایسه عملکرد ارقام سورگوم علوفه‌ای که هر رقم دارای چند چین و آزمایش در چند منطقه تکرار شده است، کدام مورد صحیح است؟

۱) رقم عامل اصلی، چین عامل فرعی و مکان عامل فرعی فرعی است.

۲) مکان عامل اصلی و رقم عامل فرعی است.

۳) چین عامل فرعی، رقم و مکان عامل اصلی است.

۴) رقم عامل اصلی، مکان و چین عامل فرعی است.

۶۹ کدام گزینه در طرح کرت‌های خردشده صحیح است؟

۱) میانگین مربعات خطای عامل فرعی بزرگتر از خطای عامل اصلی است.

۲) درجهٔ آزادی خطای عامل اصلی بزرگتر از خطای عامل فرعی است.

۳) عامل اصلی با دقت کمتری مورد آزمون قرار می‌گیرد.

۴) عامل فرعی با دقت کمتری مورد آزمون قرار می‌گیرد.

۷۰- چنانچه در یک آزمایش کرت‌های خردشده که به صورت مربع لاتین اجرا شده است، فاکتورهای اصلی و فرعی به‌ترتیب دارای ۵ و ۳ سطح باشند، دراین‌صورت درجه آزادی خطای مربوط به فاکتور اصلی و فرعی به‌ترتیب از راست به چپ کدام است؟

۱) ۲۴ و ۵۰ ۲) ۲ و ۴۰ ۳) ۱۲ و ۴۰ ۴) ۱۲ و ۵۰

اکولوژی عمومی:

۷۱- تقسیم‌بندی اکولوژی به شاخه‌های گیاهی، جانوری و انسانی برحسب کدام است؟

۱) نوع موجود زنده ۲) تعداد موجود زندهٔ مورد بررسی

۳) رفتار موجودات زنده ۴) خصوصیات فیزیولوژیکی

۷۲ بیوماس یا جرم زنده یک اکوسیستم در کدام گزینه اشاره شده است؟

۱) مواد آلی، مصرف‌کننده‌های کلان، تولیدکننده‌ها ۲) مواد غیرآلی، تولیدکننده‌ها، مصرف‌کننده‌های خرد

۳) تولیدکننده‌ها، مصرف‌کننده‌های کلان و خرد ۴) مواد آلی، تولیدکننده‌ها، تجزیه‌کننده‌ها

۷۳- مزوپاز بین مزوسفر و کدام لایه اتمسفر است؟

۱) ترموسفر ۲) استراتوسفر ۳) تروپوسفر ۴) ازون

۷۴- عدم تنظیم ارتباط بین اجزاء سیستم‌ها و لگام آن‌ها چه نام دارد؟

۱) بیولوژی ۲) اکوسیستم ۳) اکولوژی ۴) سایبرنتیک

۷۵- کدام شاخص، در تعیین الگوی پراکنش، فاصله‌ای است؟

۱) هاپکینز ۲) موریسیتا ۳) موریسیتای استاندارد ۴) گرین

آخرین اخبار و اطلاعات کارشناسی ارشد در وب سایت مسترتست

مسترتست؛ وب سایت تخصصی آزمون کارشناسی ارشد

۷۶ **کدام گزینه با مفهوم قوانین بردباری شلفورد مطابقت ندارد؟**

۱) عامل محیطی برای یک گونه دارای یک حداقل و حداکثر مقدار است، که گونه مذکور در بین آن دو مقدار زندگی می‌کند.

۲) عامل محیطی در طی مراحل تولید مثلی چرخه زندگی محدودیت بیشتری را برای موجودات ایجاد می‌کند.

۳) گسترش و پراکندگی گونه‌هایی که در مقابل تمام عوامل محیطی محدوده بردباری وسیعی دارند، در سطح زمین زیاد است.

۴) درکشاورزی، رشد غلات اغلب به مقدار فسفر بستگی دارد، زیرا در کمترین مقدار در دسترس گیاه است.

۷۷- **گیاهانی که ریشه در خاک ندارند و بر روی سایر گیاهان و به ویژه درختان رویش دارند، چه نامیده می‌شوند؟**

۱) اپی‌فیت ۲) ساپروفیت ۳) تروفیت ۴) کامفیت

۷۸ **کدام پرتوافشانی هسته‌ای برای انسان، خطرناک‌تر است؟**

۱) ایکس ۲) آلفا ۳) بتا ۴) گاما

۷۹- **جوان‌ترین بیوم جهان، کدام است؟**

۱) تایگا ۲) توندرا ۳) جنگل‌های معتدله ۴) بیابان

۸۰- **کدام دسته از عناصر، جزو عناصر پرمصرف محسوب می‌شوند؟**

۱) کربن، اکسیژن، نیتروژن، کلسیم ۲) سدیم، مس، پتاسیم، گوگرد

۳) فسفر، منیزیم، بر، سدیم ۴) نیتروژن، کربن، منگنز، روی

۸۱- **پاسخ‌های گیاهان نسبت‌به تغییرات منظم حرارتی در طی روز یا فصول مختلف، چه نامیده می‌شود؟**

۱) تشعشع حرارتی ۲) فوتوتروبیسم ۳) ترموپریودیسم ۴) بهاره‌سازی

۸۲- **تولید اولیهٔ ناخالص کدام است؟**

۱) ساخته‌شدن مواد آلی جدید در بخش مصرف‌کنندگان

۲) ساخته‌شدن مواد آلی جدید در بخش تولیدکنندگان

۳) کل مادهٔ آلی ساخته شده توسط بخش تولیدکنندگان در طی فتوسنتز

۴) کل مقدار مادهٔ آلی ساخته شده

۸۳- **کدام جزو واکنش های هوموتیپیک است؟**

۱) هم سفرگی ۲) همکاری متقابل ۳) بی‌تأثیری ۴) رقابت درون‌گونه‌ای

۸۴- **وجود کدام‌یک از عناصر در داخل خاک باعث ایجاد مسمومیت در گیاهان می‌شود؟**

۱) آرسنیک، آلومینیوم ۲) روی، آهن ۳) گوگرد، جیوه ۴) سلنیوم، منیزیوم

۸۵ **بالاترین لایهٔ اتمسفر چه نام دارد؟**

۱) ترموسفر ۲) اگزوسفر ۳) تروپوسفر ۴) مزوسفر

۸۶- **معمولاً برای جانوران خشکی‌زی، مرگ در اثر حرارت چه زمانی اتفاق می‌افتد؟**

۱) مواجه شدن با کمبود آب ۲) غلیظ شدن ادرار

۳) فعالیت شبانه ۴) خواب تابستانه

۸۷ **در کدام مورد کاسموفیت‌ها، رویش دارند؟**

۱) سنگ‌های آهکی ۲) سنگ‌های نمک ۳) در سنگ‌ها ۴) در شکاف سنگ‌ها

۸۸- **گیاهانی که جوانهٔ آن‌ها در داخل بذر وجود دارد چه نامیده می‌شوند؟**

۱) اپی فیت‌ها ۲) تروفیت‌ها ۳) کاموفیت‌ها ۴) مزوفیت‌ها

آخرین اخبار و اطلاعات کارشناسی ارشد در وب سایت مسترتست

مسترتست؛ وب سایت تخصصی آزمون کارشناسی ارشد

۸۹- کدام مرحله در توالی محیط‌های خشک و آبی مشترک نمی‌باشد؟

۱) کلیماکس ۲) چمنی ۳) بوته‌ای ۴) غرقاب

۹۰- توسعهٔ ریشه‌ها، کاهش سطح برگ، ایجاد تغییرات فیزیولوژیک از جمله مکانیسم‌های سازگاری، کدام گیاهان است؟

۱) گلیکوفیت ۲) گزروفیت ۳) هیدروفیت ۴) مزوفیت

حفاظت خاک و آبخیزداری:

۹۱- در تدوین یک استراتژی جامع و پایدار کنترل فرسایش خاک در کشور، کدام‌یک از اقدامات اولویت بیشتری دارد؟

۱) کنترل کامل بوته کنی در مراتع ۲) ایجاد سازه‌های متنوع کنترل فرسایش و رسوب

۳) توسعه عملیات بیولوژیکی کنترل فرسایش ۴) استفاده از اراضی با توجه به قابلیت آن‌ها

۹۲- Immersion Method کدام است؟

۱) برای تعیین ارتفاع بادشکن‌ها ۲) تعیین میزان هدر رفت خاک در فرسایش بادی

۳) برای اندازه‌گیری قطر قطره بارش ۴) حالت تورژسانس گیاه

۹۳ بانکت با سطح مقطع عرضی ذوزنقه‌ای در چه شیبی برحسب درجه، احداث می‌شود؟

۱) ۲۵ – ۴۵ ۲) ۲۰ – ۳۰ ۳) کمتر از ۳۰ ۴) بیشتر از ۴۰

۹۴ نتایج کدام‌یک از سطوح مطالعه آبخیز در تبیین سیاست‌های کلان کشور مورد استفاده قرار می‌گیرد؟

۱) زیر حوزه ۲) حوزه ۳) ملی ۴) منطقه‌ای

۹۵- افزایش کدام مورد، در افزایش نیروی هیدرو استاتیک وارد بر یک سد اصلاحی سنگ‌چین ملات‌دار نقش ندارد؟

۱) وزن مخصوص آب ۲) ارتفاع خاک‌ریزی دستی پشت سد

۳) آب روی سرریز ۴) ارتفاع آب پشت سد

۹۶- ارتفاع آب روی سرریز سدهای اصلاحی، در محاسبه کدام‌یک از نیروها مؤثر نیست؟

۱) F ۲) F′ ۳) F″ ۴) F۱

۹۷-

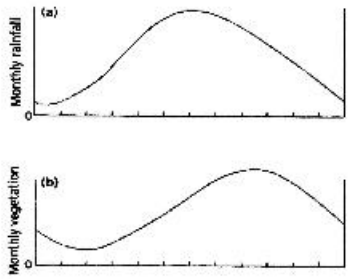

چنانچه نمودار a و b به‌ترتیب نشان‌دهنده ارتباط ماه‌های یک سال با مقدار بارندگی و پوشش گیاهی سطح خاک در یک منطقه باشد، کدام یک از نمودارهای زیر بهترین رابطه ممکن بین فرسایش خاک در ماه‌های مختلف را در آن منطقه نشان می‌دهد؟ (ماه‌های سال از دی‌ماه شروع می‌شود.)

۱) 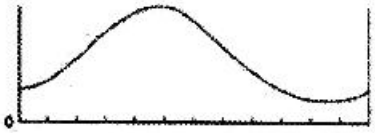

۲) 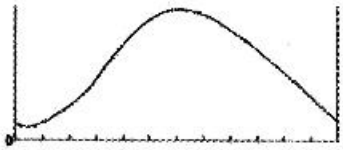

۳) 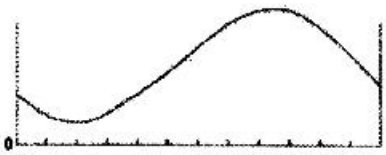

۴) 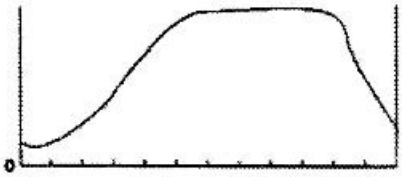

آخرین اخبار و اطلاعات کارشناسی ارشد در وب سایت مسترتست

مسترتست؛ وب سایت تخصصی آزمون کارشناسی ارشد

۹۸ بانکت‌های با انحنای ساده معمولاً برای چه شیب‌هایی برحسب درصد مناسب هستند؟

۱) ۲۰ – ۱۲ ۲) ۴۰ – ۲۰ ۳) ۵۰ ۴) بیشتر از ۵۰

۹۹- منظور از تجزیه و تحلیل منحنی‌های ارتفاع بارندگی، سطح حوضه، زمان تداوم (DAD) کدام است؟

۱) تعیین حجم بارش در زمان‌های مختلف بارندگی

۲) دستیابی به حداکثر مقدار بارش، در بخش یا تمام حوضه آبریز، در زمان‌های مختلف بارش رگبار

۳) تعیین ارتفاع بارندگی در سطوح مختلف یک حوضه در فصول مختلف سال

۴) تعیین شدت بارندگی در زمان‌های مختلف بارش رگبار در سطوح مختلف حوزه

۱۰۰- نیروی فشاری منفی در کف سد از قسمت سر آب به سمت پایاب ..... می‌یابد. در کف سد خطوط هم‌جریان به‌صورت ..... و خطوط هم پتانسیل به‌صورت ..... عمل می‌کند.

۱) به‌صورت ذوزنقه‌ای کاهش، افقی، عمودی ۲) به‌صورت ذوزنقه‌ای افزایش، عمودی، افقی

۳) به‌طور خطی افزایش، عمودی، افقی ۴) به‌طور خطی کاهش، افقی، افقی

۱۰۱- کاربرد رابطه $Q_m = aL\sqrt{2ge^3}$ چیست و در این رابطه عامل L نمایانگر کدام است؟

۱) محاسبه دبی سرریز، عرض تابع سد ۲) محاسبه دبی ماکزیمم، فاصله بین ۲ سد اصلاحی

۳) محاسبه دبی ماکزیمم لحظه‌ای، عرض رودخانه ۴) محاسبه دبی سرریز، طول سرریز

۱۰۲ نیروی پایداری سدهای گابیونی، بتن آرمه و سنگ‌چین ملات‌دار چگونه تأمین می‌شود؟

۱) نیروی وزن، سیم‌های مهاری، نیروی وزن ۲) نیروی وزن، نیروی وزن، سیم‌های مهاری

۳) سیم‌های مهاری، نیروی وزن، نیروی وزن ۴) همه موارد از طریق نیروی وزن

۱۰۳ کدام مورد دربارهٔ فرسایش پاشمانی، صحیح است؟

۱) در جاهائی که سنگ یا ریشه‌های درخت، خاک زیر خود را از برخورد قطرات باران محافظت می‌نماید، فرسایش پاشمانی مشاهده نمی‌شود.

۲) تجمع قطرات باران بر روی برگ‌های درختان، از فرسایش قطره باران جلوگیری می‌کند.

۳) هرچه ذرات تشکیل دهنده خاک ریزتر باشد، قابلیت جدا شدن آن مشکل‌تر و قابلیت حمل آن آسان‌تر می‌شود.

۴) همهٔ موارد

۱۰۴- رابطه شعاع هیدرولیکی و ضریب استریکلر به‌ترتیب با شیب کدام است؟

۱) مستقیم، عکس ۲) هر دو مستقیم ۳) هر دو عکس ۴) عکس، مستقیم

۱۰۵- ظرفیت رسوبگیری سدهای اصلاحی؛ .....

۱) با شیب طولی آبراهه رابطهٔ عکس و با شیب حد رسوبات رابطه مستقیم دارد.

۲) با شیب طولی آبراهه و شیب حد رسوبات رابطه مستقیم دارد.

۳) با شیب حد رسوبات و شیب کناره‌های آبراهه رابطه مستقیم دارد.

۴) با شیب طولی آبراهه و شیب حد رسوبات رابطه عکس دارد.

۱۰۶- اگر بخواهیم در عین تأمین پایداری سد کمترین مصالح ممکن نیز مصرف شود، در این حالت بایستی کدام مورد اعمال شود؟

۱) پشت سد با خاک دستی پرشود.

۲) برآیند نیروهای وارد بر سد و وزن سد از منتهی‌الیه $\frac{1}{3}$ وسط قاعده به‌طرف سراب بگذرد.

۳) برآیند نیروهای وارد بر سد و وزن سد از $\frac{1}{3}$ وسط قاعده بگذرد.

۴) برآیند نیروهای وارد بر سد و وزن سد از منتهی‌الیه $\frac{1}{3}$ وسط قاعده به‌طرف پایاب بگذرد.

آخرین اخبار و اطلاعات کارشناسی ارشد در وب سایت مسترتست

مسترتست؛ وب سایت تخصصی آزمون کارشناسی ارشد

۱۰۷- هدف از ایجاد زهکش در بندهای خاکی همگن، کدام است؟

۱) از بین بردن نشت آب به‌داخل سد
۲) جلوگیری از افزایش سد در روی بستر آبراهه
۳) تقویت نفوذ آب جهت تغذیه سفره‌ها و قنوات
۴) پایین آوردن خط نشت آب در شیب طرف پایاب

۱۰۸- سرعت متوسط جریان در یک رودخانه برابر ۱/۲ متر بر ثانیه است. این جریان در مسیر خود شروع به برداشت رسوب می‌کند و سرعت آن به ۰/۸ مترمکعب بر ثانیه کاهش می‌یابد. ضریب سیلابی برای این جریان چقدر است؟

۱) ۰/۴ ۲) ۰/۶۶ ۳) ۱/۵ ۴) ۲

۱۰۹- با افزایش شیب طبیعی خاک، مقدار نیروی وارد بر سدهای اصلاحی از طرف رسوبات؛ .....

۱) کم می‌شود.
۲) زیاد می‌شود.
۳) تغییری نمی‌کند.
۴) بسته به شرایط ممکن است کم یا زیاد شود.

۱۱۰- نحوهٔ عملکرد نیروها در قوس رودخانه در فرسایش رودخانه‌ای چگونه است؟

۱) فقط نیروی جاذب به مرکز در این شرایط فعالیت می‌کند.
۲) فقط نیروی گریز از مرکز در این شرایط فعالیت می‌کند.
۳) نیروی گریز از مرکز در سطح فوقانی و نیروی جاذب به مرکز در سطوح تحتانی فعالیت می‌کنند.
۴) نیروی جاذب به مرکز در سطوح فوقانی و نیروی گریز از مرکز در سطوح تحتانی فعالیت می‌کنند.

ژئومورفولوژی:

۱۱۱- کدام رخساره تیپ دشت سراپانداز، به‌عنوان رخساره مرزی و حد فاصل با دشت سرفرسایشی محسوب می‌شود؟

۱) منظم ۲) پخش سیلاب ۳) دشت ریگی ۴) فرسایش آبراهه‌ای

۱۱۲- امکان تشکیل جلا یا ورنی بیابانی برروی کدام رخساره ژئومورفولوژیک، محتمل‌تر است؟

۱) مخروط افکنه جوان
۲) نبکا
۳) هامادا
۴) یاهادا

۱۱۳- کدام واحدهای ژئومورفیک برروی خط کینک تشکیل و توسعه می‌یابند؟

۱) مخروط افکنه ـ دشت سرفرسایشی
۲) کانیون ـ دشت کوهپایه‌ای
۳) گلاسی ـ دشت سراپانداز
۴) هامادا ـ زمین لغزش

۱۱۴- برای تفکیک دشت سرفرسایشی و اپانداز بر روی نقشه‌های توپوگرافی ۲۵۰۰۰، فاصله افقی را چند میلی‌متر باید در نظر گرفت؟

۱) ۵ ۲) ۱۰ ۳) ۱۵ ۴) ۲۰

۱۱۵- هر چه فاصله تپه ماسه‌ای از منابع رسوب آن بیشتر باشد، کدام مورد صحیح است؟

۱) سطح ذرات هاله و قطر متوسط بیشتر
۲) کرویّت ذرات بیشتر و سطح صیقلی
۳) جورشدگی ذرات بیشتر و زاویه‌دارتر
۴) دامنه اندازه ذرات کمتر و گردشدگی بیشتر

۱۱۶- بین پوسته گرانیتی و پوسته بازالتی کدام ناپیوستگی قرار دارد و علت آن چیست؟

۱) گلدیچ ـ ترکیب کانی‌شناسی سنگ‌ها
۲) گوتنبرگ ـ حالت سنگ‌ها
۳) کنراد ـ ترکیب شیمیایی مواد
۴) موهو ـ ماهیت مواد

۱۱۷- در کدام رسوبات احتمال حضور ذرات کوارتزی گرد شده با رنگ سطحی تیره‌تر، بیشتر است؟

۱) کوه‌رفتی ۲) بادرفتی ۳) یخ‌رفتی ۴) آبرفتی

آخرین اخبار و اطلاعات کارشناسی ارشد در وب سایت مسترتست

مسترتست؛ وب سایت تخصصی آزمون کارشناسی ارشد

۱۱۸ تشکیل کدام‌یک از سنگ‌های رسوبی در بستر مخروط افکنه‌های قدیمی فراوانی بیشتری دارد؟

۱) گنبدهای نمکی ۲) شیل ۳) کنگلومرا ۴) ماسه‌سنگ

۱۱۹- درصورتی‌که طول جهش یک ذره در فرایند فرسایش بادی برابر با یک متر و زاویه صعود، سقوط آن بین ۶ تا ۱۲ درجه باشد، ارتفاع جهش ذره چند سانتی‌متر بوده است؟

۱) ۱۰ ۲) ۲۰ ۳) ۳۰ ۴) ۴۰

۱۲۰- فعال‌ترین بخش پوسته ایران براساس ضخامت آن کدام است؟

۱) ایران مرکزی ۲) شرق و جنوب شرق

۳) زاگرس ۴) البرز ـ کپه داغ

۱۲۱- در منشأیابی تپه‌های ماسه‌ای وجود کدام کانی، نشان‌دهندهٔ دور بودن منطقه برداشت است؟

۱) ژیپس ۲) بیوتیت ۳) مسکوویت ۴) روتیل

۱۲۲ شروع و تکوین بیابان‌های ایران به‌ترتیب مربوط به کدام زمان است؟

۱) الیگوسن ـ کواترنر ۲) میوسن ـ کواترنر ۳) پالئوسن ـ کواترنر ۴) ائوسن ـ کواترنر

۱۲۳- تبدیل هماتیت به لیمونیت را چه می‌گویند و در چه شرایط اقلیمی بیشتر رخ می‌دهد؟

۱) هیدراته شدن ـ گرم و مرطوب ۲) هیدرولیز ـ سرد و خشک

۳) اکسیداسیون ـ گرم و مرطوب ۴) انحلال ـ سرد و مرطوب

۱۲۴- تپه‌های ماسه‌ای کم و بیش متحرک متقارن هلالی شکل چه نام دارند؟

۱) برخان ۲) پارابولیک ۳) سیف ۴) بنکا

۱۲۵- دریاچه کویری چه زمانی تشکیل می‌شود؟

۱) اشکال چند ضلعی در سطح دریاچه تشکیل شود.

۲) شوری آب دریاچه از ۱۶۰۰۰ میلی‌موس بیشتر باشد.

۳) نسبت تعداد روزهایی که دریاچه دارای آب است به تعداد روزهای سال، کمتر از ۰/۳۳ باشد.

۴) نسبت تعداد روزهایی که دریاچه دارای آب است به تعداد روزهای سال، بیشتر از ۰/۶۶ باشد.

۱۲۶- با کدام فرمول تجربی می‌توان طول تپه ماسه‌ای را محاسبه کرد؟

۱) $L = ۲/۵ + ۱۰H$ ۲) $L = ۴ + ۱۲/۵H$

۳) $L = ۱۰ + ۱۵H^۲$ ۴) $L = ۲۵ + ۱۰H^۲$

۱۲۷- علت حرکت صفحات پوسته زمین کدام مورد است؟

۱) جابه‌جایی صفحات لیتوسفر ۲) هسته مذاب

۳) چرخش کنوکسیونی گوشته زیرین ۴) چرخش کنوکسیونی در سست کره

۱۲۸- در تپه‌های ماسه‌ای بارخان، در چه مرحله تغییرات زیاد است؟

۱) بارخان کامل ۲) بارخان ناقص ۳) یوکلیه ۴) تپه گلایی شکل

۱۲۹- دقیق‌ترین روش برای تعیین سرعت آستانه فرسایش کدام است؟

۱) ایجاد بادشکن ۲) فرمول‌های تجربی

۳) تونل باد و مستقیماً در روی زمین ۴) فرمول‌های ریاضی

۱۳۰- در شرایط مساوی کدام اندازه (برحسب میلی‌متر) ذرات، سرعت آستانه فرسایش بادی کمتری دارد؟

۱) ۰/۵-۱ ۲) ۰/۰۱-۰/۰۵ ۳) ۰/۱۵-۰/۴۵ ۴) ۰/۱-۰/۱۵

آخرین اخبار و اطلاعات کارشناسی ارشد در وب سایت مسترتست

مسترتست؛ وب سایت تخصصی آزمون کارشناسی ارشد

خاک‌شناسی مناطق خشک:

۱۳۱- در منطقه‌ای میانگین حرارت بالا به خاک $14^\circ C$ و اختلاف بین میانگین تابستانه و زمستانه کمتر از $5^\circ C$ می‌باشد. در این وضعیت رژیم حرارتی خاک کدام است؟

۱) Isomesic ۲) Mesic ۳) Thermic ۴) Isothermic

۱۳۲- خاک‌های کم عمق و سنگریزه‌داری که بلافاصله روی سنگ مادر قرار می‌گیرند، چه نام دارند و معادل آن در طبقه‌بندی USDA در کدام رده مشاهده شده است و همچنین چه افقی درآن مشاهده نمی‌شود؟

۱) لیتوسول، لیتوسول، B ۲) لیتوسول، انتی‌سول، A

۳) رگوسول، اینسپتی سول، B ۴) لیتوسول، انتی‌سول، B

۱۳۳ معمولاً رطوبت و درجه حرارت خاک در چه محدوده‌ای از خاک، اندازه‌گیری می‌شود؟

۱) رطوبت و حرارت هر دو در عمق یک متر

۲) رطوبت در عمق S.M.C.S و درجه حرارت در عمق ۵۰cm

۳) رطوبت و حرارت هر دو در عمق ۵۰cm

۴) رطوبت در عمق ۵۰cm و حرارت در عمق یک متر

۱۳۴- معمولاً مرز شوری و مرز سدیمی چه عددی است و آیا آن مرز درهمه کشورها ثابت است؟

۱) شوری $EC \geq 4^{dsm^{-1}}$ و سدیمی $E.S.P > 15\%$ ـ خیر

۲) شوری $EC \geq 2^{dsm^{-1}}$ و سدیمی $E.S.P > 6\%$ ـ بلی

۳) هر خاکی دارای $EC = 4$ باشد، حتماً شور بوده و قلیائیت (سدیمی) هم دارد ـ بلی

۴) هر خاکی دارای $ESP = 15$ باشد، حتماً هم شور و هم سدیمی است ـ خیر

۱۳۵- علائم سطوح براق رسی، درز و شکاف‌های تا عمق یک متر، ساختمان گوه‌ای شکل، رس بیش از ۳۰٪ و وجود گیلگا از ویژگی‌های کدام رده از خاک‌ها است؟

۱) هیستوسول ۲) اریدیسول ۳) آندوسول ۴) ورتی‌سول

۱۳۶- معمولاً افق‌های شناسایی مشخص در خاک‌های انتی‌سول وجود ندارد، با این وجود چه افق هایی را می‌توان در این خاک‌ها مشاهده نمود؟

۱) Salic horizon و Albic horizon

۲) Gypsic horizon و Anthropic epipedon

۳) Albic horizon و Anthropic epipedon و سایر افق‌های تشکیل شده تحت کشت و کار

۴) Calcic horizon و Albic horizon و سایر افق‌های تشکیل شده تحت کشت و کار

۱۳۷- در خاک «Lithic xerorthents»درصد (سنگ ـ سنگریزه) و (عمق خاک) به‌ترتیب چقدر می‌باشد؟

۱) کمتر از ۳۵٪ ـ کمتر از ۳۵ سانتی‌متر ۲) بیشتر از ۳۵٪ ـ کمتر از ۵۰ سانتی‌متر

۳) کمتر از ۳۵٪ ـ بیشتر از ۵۰ سانتی‌متر ۴) بیشتر از ۳۵٪ ـ بیشتر از ۳۵ سانتی‌متر

۱۳۸- B_{tn} نشان‌دهنده کدام افق شناسایی است؟

۱) اسپودیک ۲) سالیک ۳) ناتریک ۴) آرجیلیک

۱۳۹- کدام اپی‌پدون، انسان‌ساز است؟

۱) Histic ۲) Plaggen ۳) Mollic ۴) Umbric

۱۴۰- B_i در خاک به کدام معنی است؟

۱) حضور سزگویی اکسیدها در افق B ۲) مواد آلی شدیداً تجزیه شده در افق H

۳) مواد آلی کمی تجزیه شده در افق H ۴) حضور اسلیکنساید در افق B

آخرین اخبار و اطلاعات کارشناسی ارشد در وب سایت مسترتست

مسترتست؛ وب سایت تخصصی آزمون کارشناسی ارشد

۱۴۱- تعریف زیر مربوط به کدام افق ژنتیکی می‌باشد؟

«افقی نسبتاً پیوسته که در زیر سطح خاک تشکیل شده است و دارای تجمعی از مواد مصنوعی و انسان‌ساز می‌باشد.»

۱) C ۲) M ۳) W ۴) B

۱۴۲ در صورتی که شاخص یونسکو کمتر از ۰/۰۳ باشد، نوع اقلیم و پوشش گیاهی کدام است؟

۱) نیمه مرطوب ـ پوشش گیاهی متراکم همراه با زراعت دیم

۲) نیمه خشک ـ استپ و بوته زار گرمسیری

۳) خیلی خشک ـ بیابان‌های عاری از پوشش گیاهی

۴) خشک ـ گیاهان یک‌ساله و چند ساله

۱۴۳- خاک «Torripsamments» معرف چه خاکی است؟

۱) خاک‌های سنگریزه‌ای در مناطق کوهستانی ۲) خاک‌های سنگریزه‌ای در مناطق خشک وگرم

۳) تپه‌های ماسه‌ای در مناطق گرم و خشک ۴) تپه‌های ماسه‌ای سواحل مرطوب دریا

۱۴۴- کدام رده از خاک ها، در بیابان‌های ایران وجود ندارد؟

۱) Entisols ۲) Inceptisols ۳) Vertisols ۴) Ultisols

۱۴۵- در صورتی‌که خاکی قابلیت هدایت الکتریکی برابر ۱۰۰۰ میکرون موهل بر سانتی‌متر باشد، باقیمانده خشک نمک‌های محلول چند میلی‌گرم بر لیتر است؟

۱) ۳۶ ۲) ۶۴ ۳) ۳۶۰ ۴) ۶۴۰

۱۴۶- خاک در ایران مرکزی با متوسط بارش سالانه ۷۰ میلی‌متر و متوسط سالانه دمای هوا ۲۱/۵ درجه به ویژگی‌های زیر مشاهده شده است، فامیلی این خاک براساس روش USDA چیست؟

«در پروفیل خاک تجمع املاح محلول تراز گچ دیده شده است. خاک دارای زهکشی ضعیف بوده و سطح آب زیرزمینی نزدیک به سطح زمین است. کانی کائولینت در پروفیل غالب بوده و اندازهٔ ذرات در حد ۱۰ میکرون است.»

۱) Typic Haplogypsids و Thermic و Kaolinte و Silty

۲) Typic Aquasallds و Thermic و Kaolinte و Silty

۳) Typic Aquasallds و Haplogypsids و Kaolinte و Silty

۴) Typic Haplogypsids و Haplogypsids و Kaolinte و Silty

۱۴۷- پدیده‌ای که سبب انباشتگی یون‌های سدیم بر روی جایگاه‌های تبادلی در یک خاک می‌شود، کدام است؟

۱) Solodization ۲) Salinization ۳) Solonization ۴) Desalinization

۱۴۸- ماده سیمانی کننده افق دوری پن، کدام است؟

۱) سیلیس ۲) مواد اسپودیک ۳) آهن و منگنز ۴) آهک

۱۴۹- افق آبرجیلیک دارای تجمع کدام جزء خاک می‌باشد و آیا این افق بر بیابان‌های قابل مشاهده است؟

۱) ماسه ـ خیر ۲) رس ـ خیر ۳) ماسه ـ بله ۴) رس ـ بله

۱۵۰- Calcic horizon و Gpsyic horizon، برای نشان دادن تجمع چه ترکیباتی به‌کار می‌رود و حاصل‌ضرب ضخامت افق دارای آن ترکیب و درصد آن ترکیب به‌ترتیب چه اعدادی است؟

۱) به‌ترتیب $CaCO_3$ و $CaCO_4$ را نشان می‌دهد و اعداد به‌ترتیب ۲۰۰ و ۱۵۰ می‌باشد.

۲) به‌ترتیب $CaCO_4$ و $CaCO_3$ را نشان می‌دهد و اعداد به‌ترتیب ۲۰۰ و ۱۵۰ می‌باشد.

۳) به‌ترتیب $CaCO_3$ و $CaCO_4$ را نشان می‌دهد و اعداد به‌ترتیب ۱۵۰ و ۶۰۰ می‌باشد.

۴) به‌ترتیب $CaCO_3$ و $CaCO_4$ درجه خیلی بالا را نشان می‌دهد و اعداد به‌ترتیب ۶۰۰ و ۱۵۰ برای آن‌ها اطلاق می‌شود.

آخرین اخبار و اطلاعات کارشناسی ارشد در وب سایت مسترتست

مسترتست؛ وب سایت تخصصی آزمون کارشناسی ارشد

حفاظت آب و خاک:

۱۵۱- کدام‌یک از پارامترها، **Erosivity** است؟

۱) باد ۲) جنس سنگ بستر ۳) انسان و بهره‌برداری ۴) شیب

۱۵۲- چنانچه شیب آبراهه ۰/۵ درصد و ارتفاع بند فلزی ۱/۵ متر باشد، فاصله مطلوب پیکه مهاری از بند اصلی کدام است؟

۱) ۰/۳۳ ۲) ۱/۵ ۳) ۳ ۴) ۶

۱۵۳ در سکوبندی بدون دیواره محافظ چه سطحی از هر هکتار پلانیمتری (تصویر) مفید واقع می‌شود؟

۱) تمام سطح ۲) سطحی به اندازه $1-\frac{p'}{p}$

۳) دقیقاً $\frac{1}{2}$ سطح ۴) سطحی به اندازه $1-\frac{p}{p'}$

۱۵۴- در بادشکن زنده و محدودیت استفاده فقط یک‌گونه درختی جهت حصول نتیجهٔ بهتر، به نظر شما رعایت تنوع کدام گزینه اساسی‌تر و امکان‌پذیرتر است؟

۱) فاصله بین ردیف ۲) تعداد ردیف ۳) زمان کشت بادشکن ۴) ارتفاع بادشکن

۱۵۵- کدام بانکت، اغلب در ترکیب با طرح‌های بیولوژیک تثبیت خاک احداث می‌شوند؟

۱) کشت غلات ۲) گرادن با پروفیل طبیعی

۳) گرادن با نیمرخ V شکل ۴) مقطع ذوزنقه‌ای

۱۵۶- در نواحی که جهت باد غالب در فصول مختلف سال تغییر می‌کند، بهترین گزینه حفاظتی کدام است؟

۱) Wind Strip Cropping شطرنجی ۲) Contour Strip Cropping مثلثی

۳) Wind Strip Cropping مستطیلی ۴) Contour Bank کف شیب‌دار

۱۵۷- بانکت با پروفیل طبیعی در چه مقدار شیب اجرا می‌شود؟

۱) ۲۰-۵۰ ۲) ۶-۱۲

۳) ۲۵-۴۰ ۴) ۱۲-۲۰

۱۵۸ عامل بارندگی و خاک و پوشش در کدام فرمول محاسبه فاصله بانکت وارد شده است؟

۱) Sacardy ۲) SCS ۳) Australia ۴) Ramser

۱۵۹ به اعتقاد فوستر کدام‌یک از معیارهای کاربردی در تشخیص تفاوت بین شیار و خندق ندارد؟

۱) بار رسوب منتقله ۲) تراکم ۳) تعداد ۴) ابعاد

۱۶۰- ضخامت بدنه سد در سدهای L شکل برای ارتفاع‌های ۵، ۶ و ۴ متر به‌ترتیب چند سانتی‌متر است؟

۱) ۵۰،۶۰،۴۰ ۲) ۵۰،۷۰،۶۰

۳) ۴۰،۶۰،۵۰ ۴) ۸۰،۷۰،۶۰

۱۶۱- با افزایش زاویه اصطکاک داخلی رسوبات پشت آبراهه، مقدار K چه تغییری می‌یابد؟

۱) کاهش ۲) افزایش

۳) ابتدا کاهش و سپس افزایش ۴) بدون تغییر

۱۶۲- در رابطهٔ $V = C\sqrt{RI}$ ، عامل C به چه عواملی بستگی دارد؟

۱) جنس بستر و شیب هیدرولیکی ۲) جنس جدارها و شیب انرژی

۳) جنس جدارها و شعاع هیدرولیکی ۴) شیب بستر و شیب هیدرولیکی

آخرین اخبار و اطلاعات کارشناسی ارشد در وب سایت مسترتست

مسترتست؛ وب سایت تخصصی آزمون کارشناسی ارشد

۱۶۳ اصلی‌ترین ویژگی قوانین در مدیریت جامع حوزهٔ آبخیز کدام است ؟

۱) فرابخشی و شأن مشارکتی

۲) ویژگی‌های طبیعی و فرابخشی

۳) بومی‌گرایی و فرابخشی

۴) وفق شرایط طبیعی و تبعیت از آداب و رسوم آبخیزنشینان

۱۶۴ جایگاه Natural Multi Hazards Management در اصل مدیریت جامع حوزه آبخیز بیانگر چه نوع ارتباطی است ؟

۱) عدم ارتباط مخاطرات طبیعی

۲) به‌هم پیوستگی مخاطرات طبیعی

۳) حتماً در بررسی یک مخاطره، حداقل یک مخاطره طبیعی دیگر نیز در حوزه بررسی شود.

۴) هیچ ارتباطی ندارد.

۱۶۵- منظوراز مدیریت جامع حوزه‌های آبخیز چیست؟

۱) جانمایی و مدیریت کلیه فعالیت‌های بخش‌های صنعت، کشاورزی و خدمات در جهت ارتقاء خدمات

۲) مدیریت حوزهٔ آبخیز در جهت تقویت بخش کشاورزی

۳) مدیریت حوزهٔ آبخیز در جهت تقویت توان

۴) تقویت تولیدات کشاورزی و ارتقاء امنیت غذایی

۱۶۶- رابطهٔ زیر برای کدام‌یک از شرایط بارندگی سالانه جهت محاسبه فاصله عمودی بانکت‌ها مناسب است؟

$$H=\left(۳+\frac{\%P}{۴}\right)\times ۰/۳۰۵$$

۱) ۲۲۰ تا ۵۵۰ میلی‌متر

۲) بیش از ۷۵۰ میلی‌متر

۳) کمتر از ۳۳۰ میلی‌متر

۴) ۳۳۰ تا ۷۵۰ میلی‌متر

۱۶۷- سطح مقطع مفید یک بانکت افقی در منطقه‌ای که بارش متوسط ۴۸ ساعته آن ۵ میلی‌متر، فاصله شیب‌دار بین بانکت‌ها ۶ متر و ضریب رواناب آن ۵۰ درصد می‌باشد، چند مترمربع است؟

۱) ۰/۰۱۵ ۲) ۰/۰۲ ۳) ۰/۰۲۵ ۴) ۰/۰۳

۱۶۸ اگر عرض سکو با دیواره‌های قائم و مایل به‌ترتیب L و L' باشند، نسبت سطح خاک‌برداری در دو حالت مذکور کدام است؟

۱) $S'=S(L'/L^{۲})$

۲) $S'=S(L^{۲}/L')$

۳) $S'=S(L/L')$

۴) $S'=S(L'/L)$

۱۶۹- کدام خاصیت سیال در رابطه برنولی ثابت فرض شده است؟

۱) حجم جریان

۲) جرم مخصوص

۳) جریان دائمی، جرم مخصوص

۴) وزن مخصوص، حجم جریان

۱۷۰- عمق آنکراژ در سدهای اصلاحی براساس ارتفاع سد در چه محدوده‌ای برحسب متر، متغیر است؟

۱) ۰/۷ تا ۲ ۲) ۰/۷ تا ۱/۵ ۳) ۰/۵ تا ۲ ۴) ۱ تا ۲

آخرین اخبار و اطلاعات کارشناسی ارشد در وب سایت مسترتست